Příklad 1

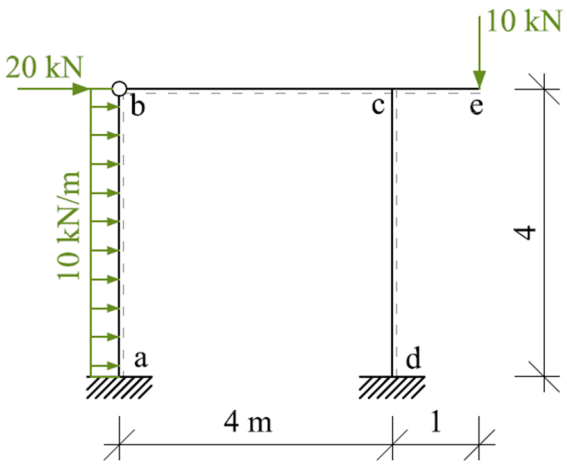

Na zadané prutové konstrukci pomocí zjednodušené deformační metody vykreslete průběhy vnitřních sil.

$EI = 125 \cdot 10^6\ \mathrm{Nm}^2$

N

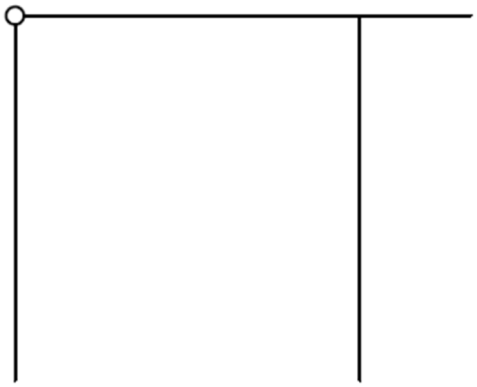

V

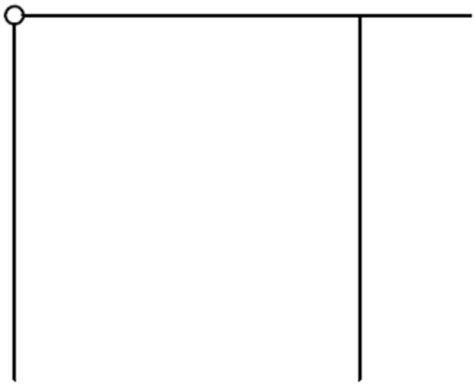

M

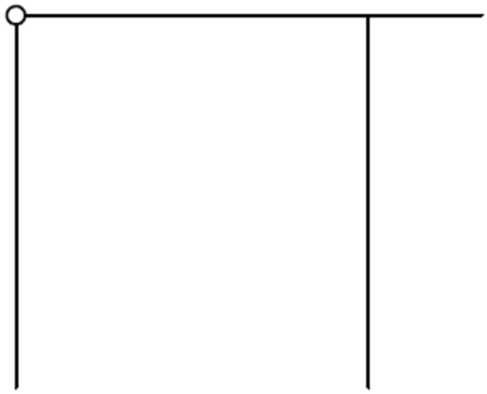